2.SINIF ÇARPMA İŞLEMİ PROBLEMLERİ

1 -) 4 sayısının 5 katı kaç eder?

2-) 5 sayısının 7 katı kaç eder?

3-) 4 sayısının 6 katının 24 fazlası kaç eder?

4-) 6 sayısının 10 katının 60 eksiği kaç eder?

5-) 8 sayısının 3 katının 48 fazlası kaç eder?

6-) 3 sayısının 7 fazlasının 10 katı kaç eder?

7-) 18 sayısının 9 eksiğinin 5 katı kaç eder?

8-) Kırtasiyeden aldığım 2 deste kalemin 7 tanesi kırmızı, geri kalanlar ise siyahtır. Kırtasiyeden aldığım siyah kalemlerin sayısı kaçtır?

9-) Ayşe günde 3 TL, kardeşi ise 2 TL harcamaktadır. İki kardeş 10 günde toplam kaç TL harcar?

10-) Günde 2 saat çalışan bir işçi,10günde kaç saat çalışır?

11-) Şeyma 4 yaşındadır. Ablasının yaşı, Şeyma'nın yaşının 3 katından 1 eksiktir. Şeyma'nın ablası kaç yaşındadır?

12-) Babamın yaşı, benim yaşımın 3 katından 3 fazladır. Ben 9 yaşında olduğuma göre babam kaç yaşındadır?

13-) Okulumuz 2 katlıdır. Her katta 5 sınıf olduğuna göre, okulumuzda toplam kaç sınıf vardır?

14) Bir aile, sabah kahvaltısında 1 tane, öğle yemeğinde 1 tane ve akşam yemeğinde 1 tane ekmek tüketiyor. Bu aile 1 haftada kaç tane ekmek tüketir?

15-) Buğra, her gün sabahları 1 sayfa, akşamları ise 2 sayfa dergi okuyor. Buğra 3 günde toplam kaç sayfa dergi okur?

16-) Günde 2 çikolata yiyen Fırat, 6 günde kaç çikolata yer?

17-)Deniz, babasından bir günde 7 lira harçlık alıyor. Deniz 2 günde kaç lira harçlık alır?

18-) Sınıfımızda 9 sıra vardır. Her sırada 3 öğrenci oturduğuna göre sınıfımızda kaç öğrenci vardır?

19-) Günde bir deste gazete satan satıcı, bir haftada kaç gazete satar?

20-) Cumhuriyet Bayramı töreninde 8 gurup üçerli yürüyüş yaptı. Yürüyüşe kaç öğrenci katıldı?

21 -) Türkü sınıfı süslemek için 5 deste bayrak aldı. Türkü'nün aldığı bayraklar kaç tanedir?

22-) 7 hindi ile 4 keçinin toplam kaç ayağı vardır?

23-) 6 otomobilin kaç tekerleği vardır?

24-) Günde 8 saat çalışan işçi, 5 günde kaç saat çalışır?

25-) Sude 7 yaşındadır. Babasının yaşı Sude'nin yaşının 5 katıdır. Sude'nin babası kaç yaşındadır?

26-) Kamil günde 2 kalem kullanıyor. Bir haftada kaç kalem kullanır?

27-) 3 ay kaç gün eder?

28-) 3 + 3 + 3 + 3 + 3 işleminin çarpma işlemi ile yazılışı nasıldır?

29-) Çarpanlardan bir 7, diğeri 4 ise çarpım kaçtır?

30-) İki basamaklı en küçük sayının 8 katı kaçtır?

31 -) 7 hindinin kaç ayağı vardır?

32-) Tanesi 6 TL olan kitaptan 3 tane alırsam kaç lira veririm?

33-) Bir pencerede 4 tane cam vardır. 9 pencerede kaç tane cam vardır?

34-) Bahçemizde 7 çam ağacı vardır. Çam ağaçlarının 3 katı kadar da akasya ağacı vardır. Bahçemizde kaç akasya ağacı vardır?

35-) Günde bir deste kalem satan satıcı 8 günde kaç tane kalem satar?

36-) 17 sayısının 4 katının 35 fazlası kaçtır?

37-) Ali 8 yaşındadır, annesi Ali'nin yaşının 4 katından 3 fazladır. Annesi kaç yaşındadır?

38-) Günde 24 matematik soru çözen bir öğrenci haftada kaç soru çözer?

39-) Sınıfımızda 14 sıra, her sırada 2 öğrenci oturuyor. Buna göre; sınıfımızın mevcudu kaçtır?

40-) Altı katlı bir binanın her katında 5 daire olduğuna göre; apartmanda kaç daire vardır?

41 -) Buse 5 yaşındadır. Can ise; Buse'nin yaşının 3 katından 2 fazladır. Buna göre; Can 3 yıl sonra kaç yaşında olur?

42-) Bir aile günde 5 litre su içtiğine göre; 1 ayda toplam kaç litre su tüketirler?

43-) 4 sayısının 4 katının 4 fazlası kaçtır?

44-) 11 sayısının 3 katının 2 eksiği kaçtır?

45-) 4 eksiği 5 olan sayının 2 katı kaçtır?

46-) 10 sayısının 8 eksiğinin 3 katı kaçtır?

47-) Bir gömlek 25 liradır.2 gömlek kaç lira olur?

48-) 5 ineğin ayakları ve kulaklarının toplamı kaçtır?

49-) Bir kalem 10 Kuruştur.9 kalem kaç Kuruştur?