SATRANÇ PROBLEMLERİ

At Turu

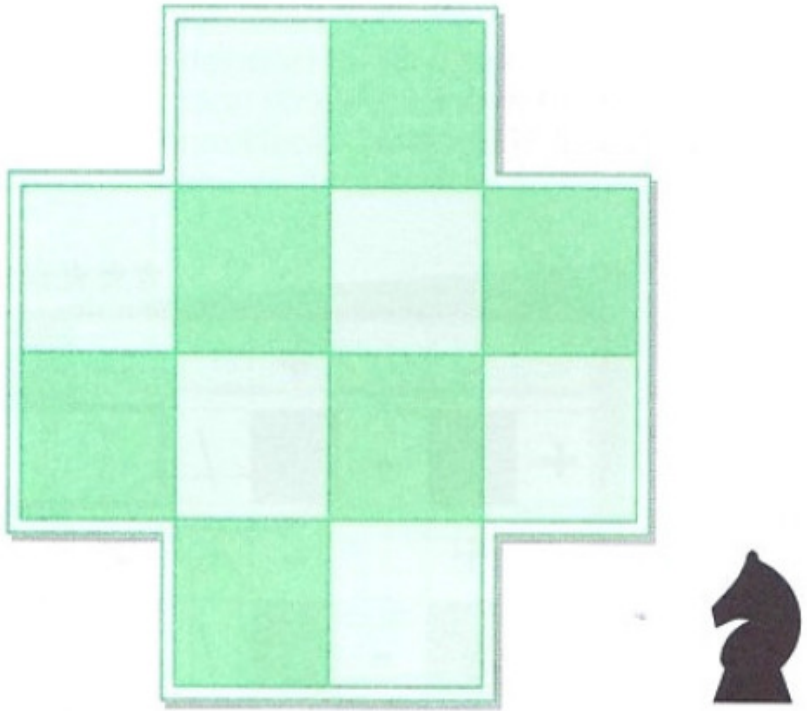

Aşağıdaki satranç tahtasında at hamleleriyle tüm karelerden sadece bir kez geçerek başlangıç karesine dönün.

Altı At

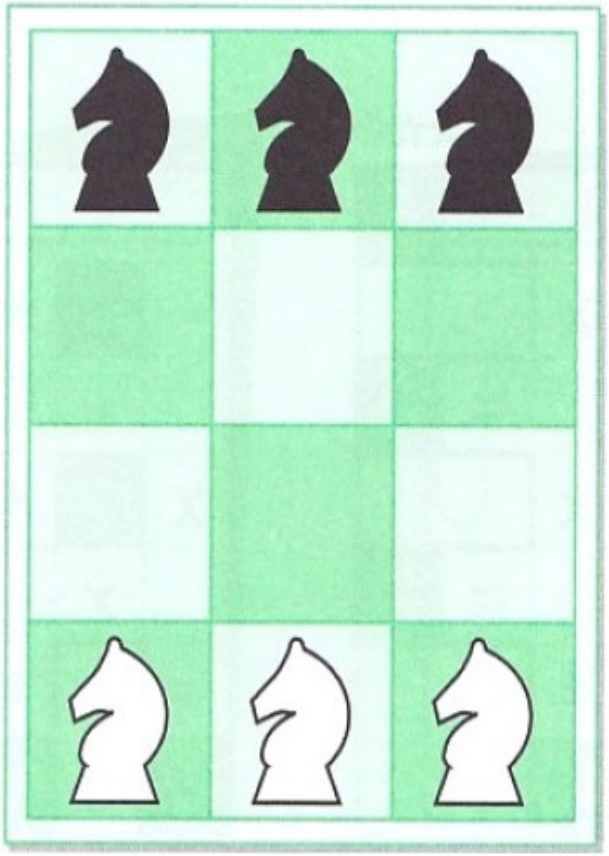

Aşağıdaki satranç tahtasında siyah ve beyaz atların yerlerini değiştirin. Peki, bu yer değiştirme en az kaç hamlede yapılır?

Üç Vezir Problemi

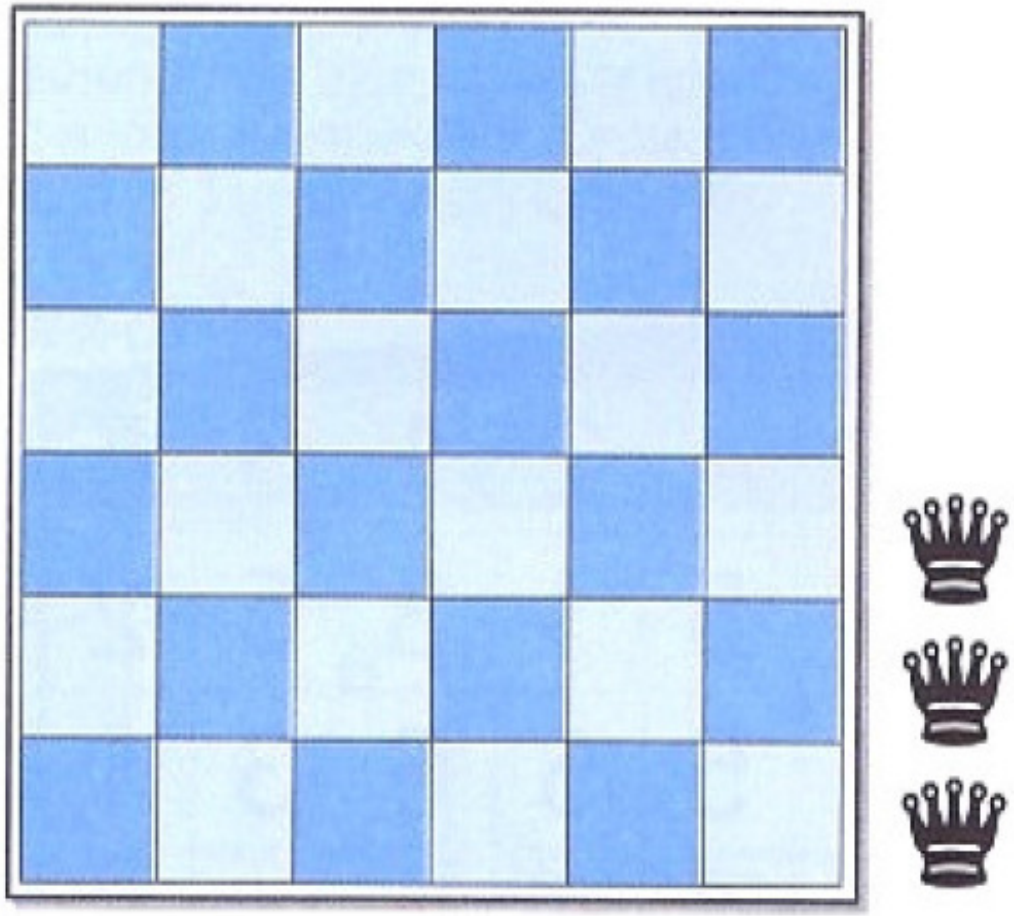

6x6 boyutunda bir satranç tahtasına 3 veziri öyle yerleştirin ki, tahtadaki tüm hücreleri en az bir vezir tehdit etsin.

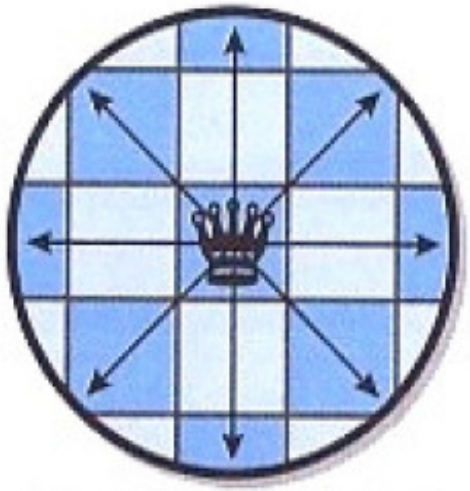

Vezirin hamleleri