ÜRÜNLER KAÇ KİLO ?

Aşağıdaki ürünlerin kaç kilo olduklarını terazide gösteriniz.

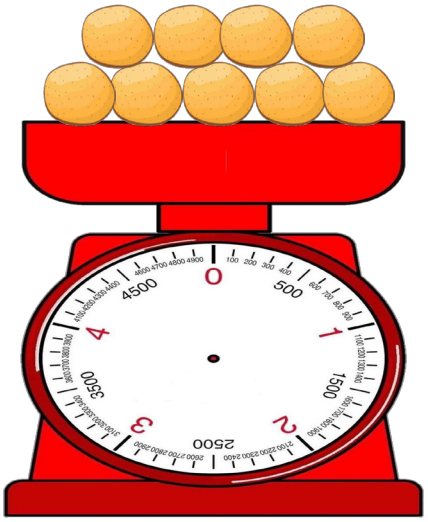

Patatesler 1 kilodur.

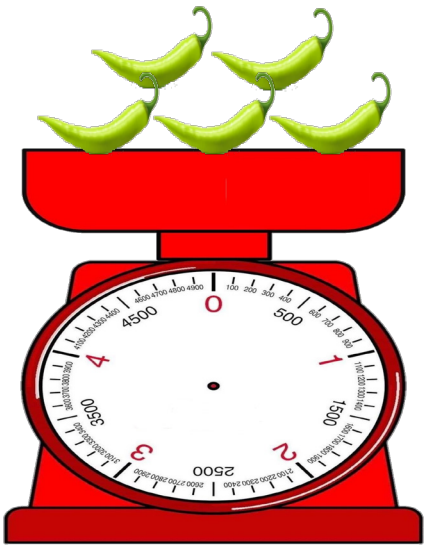

Biberler 3 kilodur.

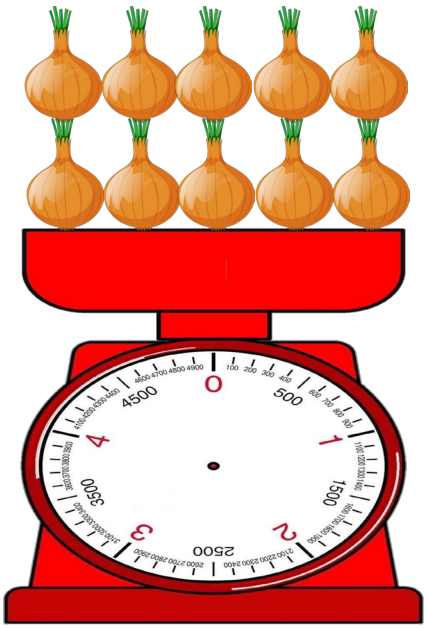

Soğanlar 4 kilodur.

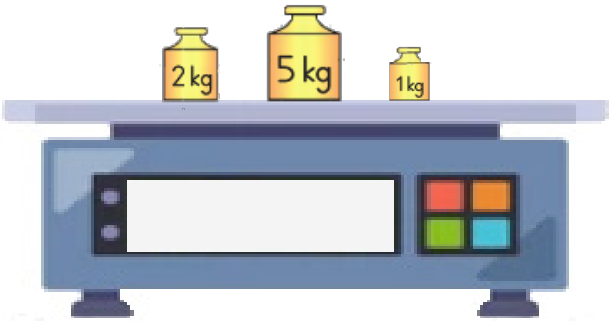

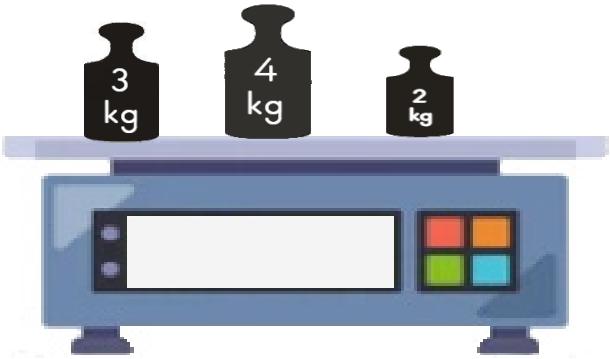

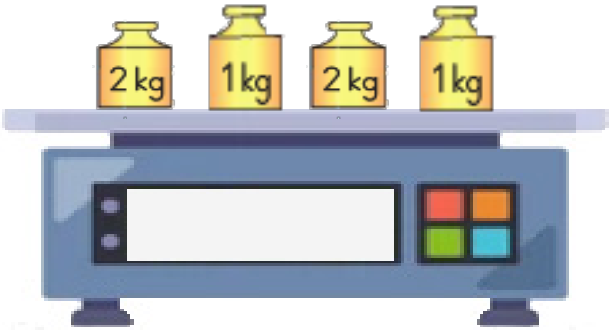

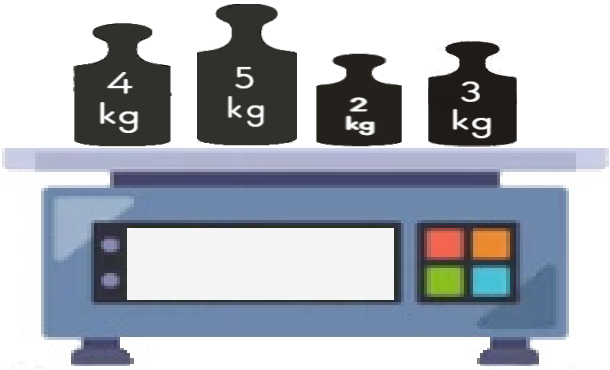

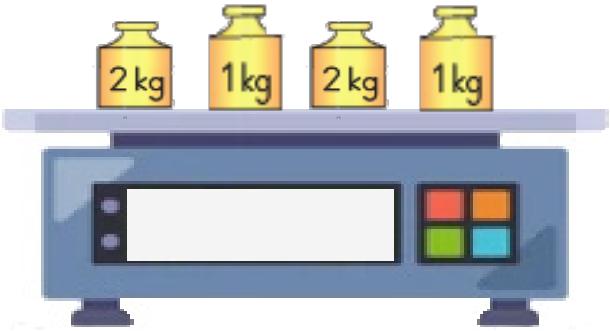

Aşağıdaki kiloları toplayrak kaç kilo olduklarını elektronik terazilerin ekranına yazınız.